Podlewanie kwiatów

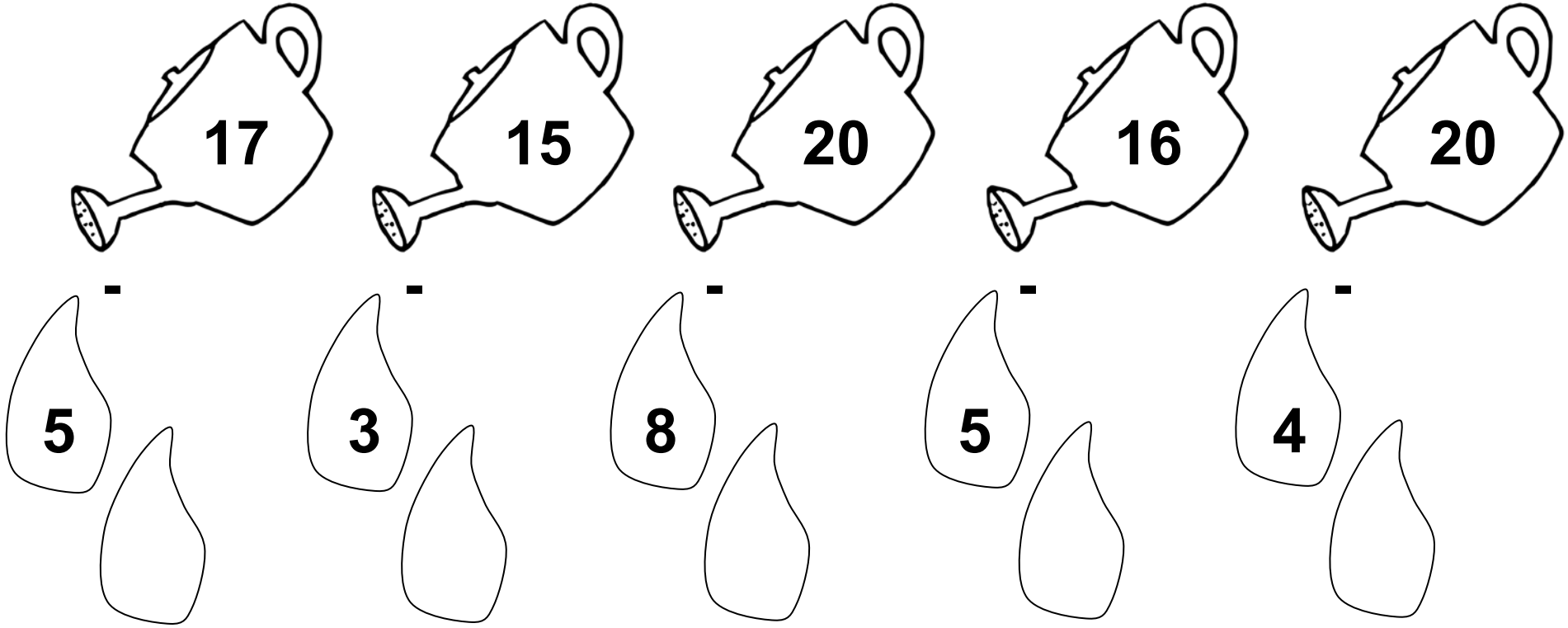

Z każdej konewki wylano trochę wody. Od liczby zapisanej na konewce odejmij liczbę znajdującą się na kropli, a wynik zapisz na pustej kropli poniżej.

Copyright©SuperKid.pl

źródło: **www.superkid.pl**