1

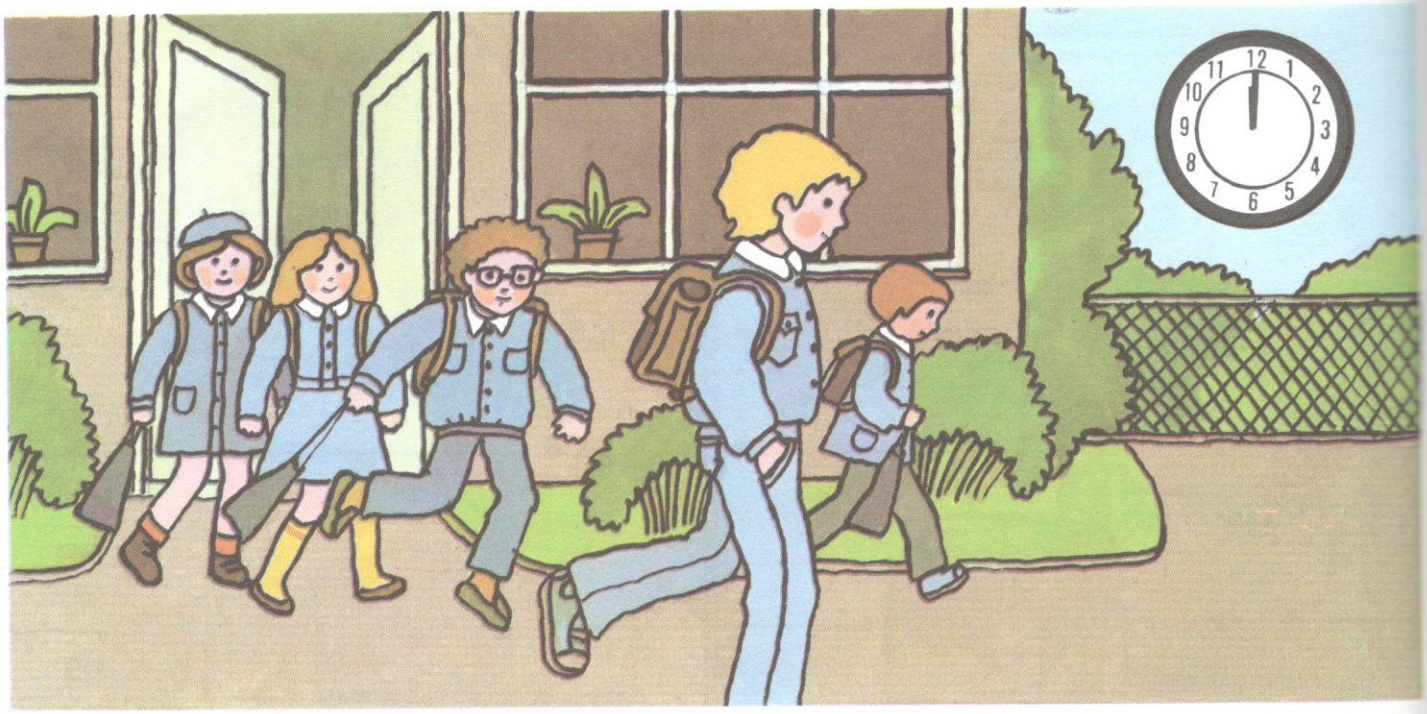

Jacek poszedł do szkoły na godzinę 8.

Teraz wraca do domu. Ile godzin był w szkole?

---

2 Jacek zaczyna odrabiać lekcje.

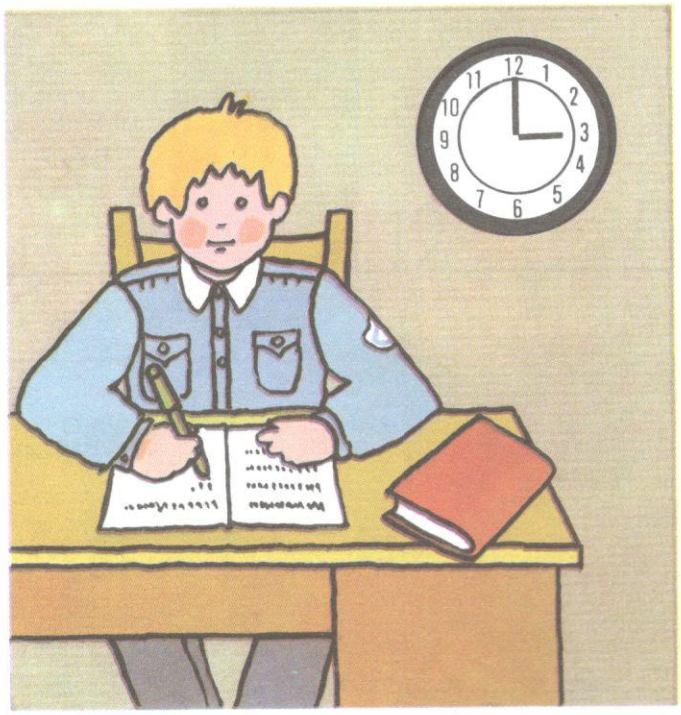

Jacek wychodzi na dwór.

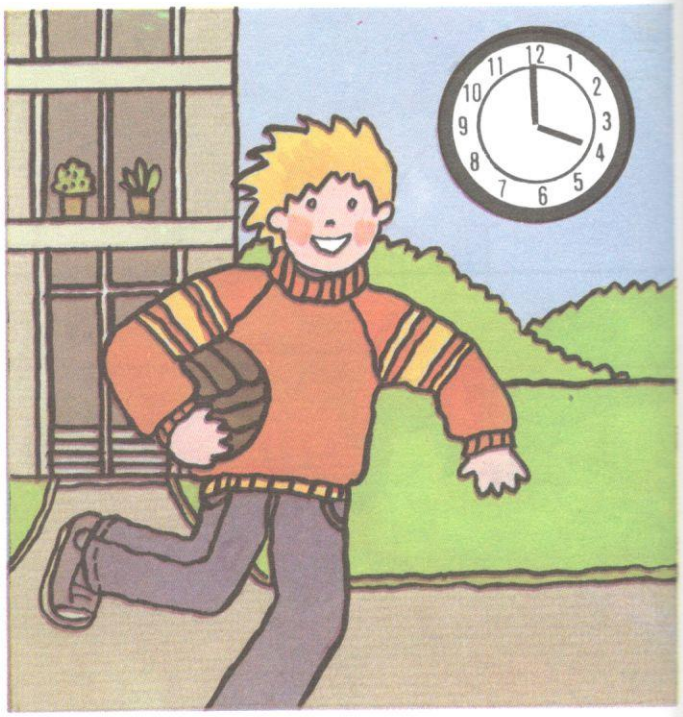

Jak długo Jacek odrabiał lekcje?