Zadanie nr 3

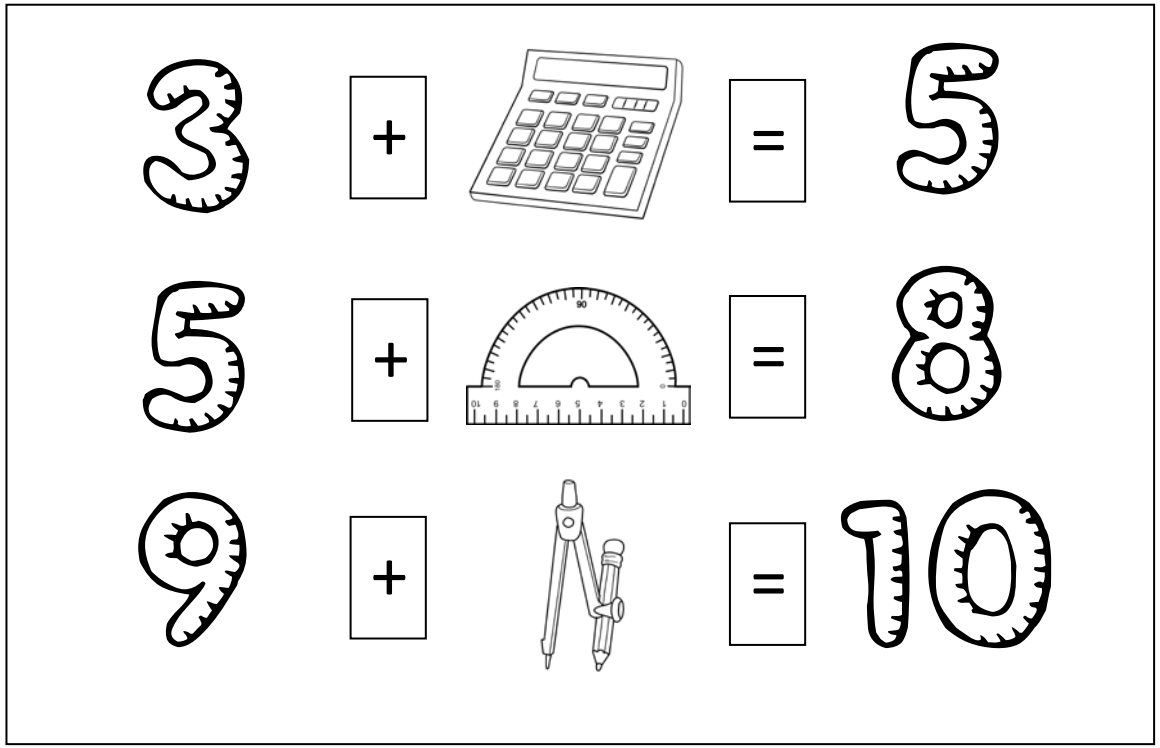

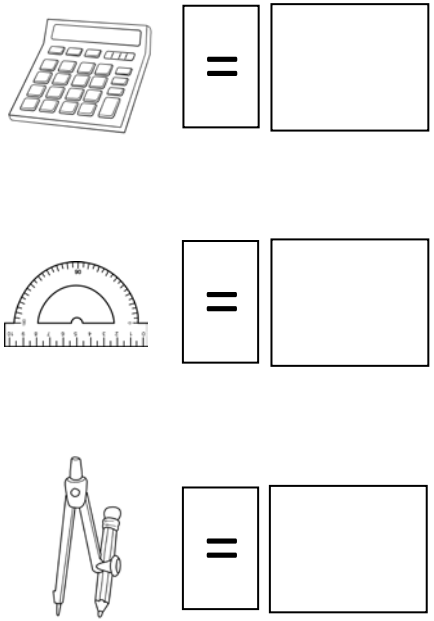

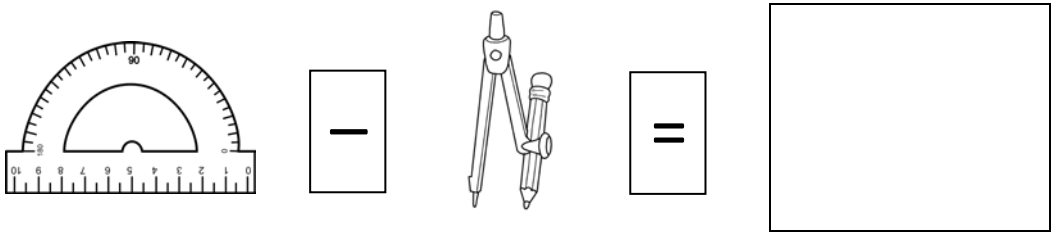

Każdy obrazek symbolizuje pewną cyfrę. Wpisz w okienka brakujące liczby.

Copyright©SuperKid.pl